GROUP A

SCHOLASTIC APTITUDE TEST : শৈক্ষিক প্ৰৱণতা অভীক্ষা

Total Marks : 40 মুঠ নম্বৰ ঃ ৪০

Each question carries One Mark : প্ৰতিটো প্ৰশ্নৰ বাবে ১ নম্বৰ

বিজ্ঞান SCIENCE

1. তলৰ কোনবিধ পদাৰ্থ আংশিকভাৱে স্বচ্ছ?

   Which of the following substances is partially transparent?

   a) বায়ু Air b) কাচ Glass

   c) ৰঙীন কাচ Coloured Glass d) ফট্‌ফটীয়া পানী Transparent Water

2. গ্ৰেনাইট এবিধ—

   What is Granite?

   a) গেদীয় শিল Sadimentary Rock b) আগ্নেয় শিল Igneous Rock

   c) ৰূপান্তৰিত শিল Metamorphic Rock d) এটাও নহয় none of above

3. জেঠ, আহাৰ মাহত কি ঋতু?

   What is the season in the Month of Jeth and Ahar?

   a) বৰ্ষা Monsoon b) শৰৎ Autumn

   c) শীত Winter d) গ্ৰীষ্ম Summer

4. বস্তুৱে নতুন অৱস্থানৰ বাবে পোৱা শক্তিক কি শক্তি বোলে?

   What is the energy that an object receives for a new position?

   a) বৈদ্যুতিক শক্তি Electrical Energy b) গতি শক্তি Kinetic Energy

   c) শাৰীৰিক শক্তি Physical Energy d) স্থিতি শক্তি Potential Energy

5. তলৰ কোনবিধ উদ্ভিদৰ খাদ্য শিপাত জমা হৈ নাথাকে?

   Which of the following plant foods does not accumulate in the roots?

   a) গাজৰ Carrot b) আদা Ginger

   c) বিট Beet root d) মূলা Radish

6. গৰ্ভাশয় সালসলনি হৈ কি হয়?

What happens when the overy changes–

a) পৰাগৰেণু Pollen b) গুটি Seed

c) পাত Leaves d) ফল Fruit

7. তিল বিস্তাৰণৰ উপায় হ'ল—

Here is the way to spread the Sesma–

a) বতাহে গুটি উৰুৱাই নিয়ে

The wind blows the seeds away

b) ফল জোৰেৰে ফাটিলে ছিটিকি যায়

Fruit spills when cracked hard

c) প্ৰাণীয়ে গুটি দূৰলৈ নিয়ে

Animals carry the seeds away

d) পানীৰ সোঁতত গুটি উটি যায়

The seeds are drowned in the current of water

8. তলৰ কোনবিধ উদ্ভিদৰ পৰা তেল পোৱা নাযায়?

Which of the following plants does not produce oil?

a) ব্ৰাহ্মী Brahmi b) সূৰুযমুখী Sunflower

c) জলফাই Olive d) বাদাম Nut

9. তলৰ কোনবিধ সৰ্বভোজী প্ৰাণী?

Which of the following is an omnivore?

a) গৰু Cow b) সিংহ Lion

c) কুকুৰ Dog d) হাতী Elephant

10. কি চৰায়ে বাহ সাজিব নাজানে?

Which birds don't know how to build nests?

a) টুনী Avadavat b) কুলি Koel

c) টোকোৰা Baya weaver d) পাতসিয়া Tailor bird

11. শৰীৰৰ কি অংগই আন সকলো অংগৰ কামবোৰ নিয়ন্ত্ৰণ কৰে ?
Which part of the body controls the functions of all the parts?
a) হৃদপিণ্ড Heart b) যকৃৎ Kidney
c) মগজু Brain d) পাকস্থলী Stomach

12. ডাঙৰ মানুহৰ .....টা স্থায়ী দাঁত থাকে।
Adult have ____ permanent teeth.
a) ২০টা 20 b) ৩২টা 32
c) ২৩টা 23 d) ওপৰৰ এটাও নহয় None of these

13. চেনি-পানী মিশ্ৰণত চেনিক কোৱা হয়—
What is sugar called in a sugar-water mixture?
a) দ্ৰাব্য Solute b) দ্ৰাৱক Solvent
c) দ্ৰৱ Solution d) প্ৰলম্বন Suspension

14. কুইনাইন পোৱা যায়—
Quinine is available–
a) ইউকেলিপ্টাছৰ পৰা From Eucalyptus b) সৰল গছৰ পৰা From Pine tree
c) চিনক'না গছৰ পৰা From Cinchona d) এটাও নহয় None of these

15. তলৰ কোনবিধ ৰাসায়নিক সাৰ নহয় ?
Which one of the following is not a chemical fertilizer?
a) ইউৰিয়া Urea b) এম'নিয়াম ছালফেট Ammonium Sulphate
c) ছুপাৰ ফ'ছফেট Super Phosphate d) গৰুৰ গোবৰ Cow dung

16. কেৰেলাত পালন কৰা উৎসৱ হ'ল—
A festival celebrated in Kerala–
a) ওনাম উৎসৱ The Onam Festival b) পোংগল উৎসৱ The Pongal Festival
c) পৌষ সংক্ৰান্তি Paus Sankranti d) বৈশাখী Baisakhi

17. _____ যন্ত্ৰৰ দ্বাৰা সৰু বস্তুবোৰ ডাঙৰ দেখা যায়।

_____ device makes small things look bigger.

a) দূৰবীক্ষণ Telescope
b) (a) আৰু (c) দুয়োটা (a) and (c) both
c) অণুবীক্ষণ Microspcope
d) এটাও নহয় None of these

18. অসমৰ সৰ্থেবাৰী কি শিল্পৰ বাবে বিখ্যাত?

Sarthebari in Assam is famous for what industry?

a) কাঁহ শিল্প Bell-Metal Industry
b) মৃৎ শিল্প Pottery Industry
c) পিতল শিল্প Brass Industry
d) বস্ত্ৰ Textile

19. সূৰ্য্যৰ আটাইতকৈ ওচৰত থকা গ্ৰহটোৰ নাম কি?

What is the name of the planet closest to the Sun?

a) বৃহস্পতি Jupiter
b) বুধ Mercury
c) শুক্ৰ Venus
d) পৃথিৱী Earth

20. তলৰ কোনবিধ খাৰুৱা তেলৰ পৰা তৈয়াৰ কৰা নহয়?

Which of the following is not made from crude oil?

a) মমবাতি Candles
b) ভেচলিন Vaseline
c) পেট্ৰ'ল Petrol
d) চূণশিল Limestone

গণিত MATHAMATICS

21. '?' চিনৰ ঠাইত কি সংখ্যা হ'ব?

Which number will occur in place of '?'

125, 100, 75, 50, ?, 0

a) 40 b) 35 c) 25 d) 15

22. $(30+42) \times (45+67) \times (14-14) = ?$

a) 1 b) 72×112 c) 0 d) 28

23. 36ৰ কিমানটা উৎপাদক আছে?

How many factors does 36 have?

a) 6 b) 8 c) 9 d) 10

24. ঘনাকাৰ চুকৰ সংখ্যা হ'ল?

Number of vertices of a cuboid is?

a) 12 b) 10 c) 8 d) 6

25. তলৰ কোনটো অশুদ্ধ?

Which one is not correct?

a) $\frac{2}{7} < \frac{3}{7} < \frac{5}{7}$ b) $\frac{5}{8} > \frac{6}{8} > \frac{7}{8}$ c) $\frac{3}{10} < \frac{4}{10} < \frac{7}{10}$ d) $\frac{12}{5} > \frac{12}{6} > \frac{12}{7}$

26. খালী বাকচত কি সংখ্যা বহিব?

Which number will occur in the following empty box?

$112 \div \boxed{} = 8$

a) 6 b) 8 c) 12 d) 14

27. $12345679 \times 9 + 1 = ?$

a) 1,111,111,101 b) 111,111,111

c) 111,111,112 d) 111,101,112

28. $47 \times 13 = 611$, তেন্তে $47 \times 39 = ?$

$47 \times 13 = 611$, then $47 \times 39 = ?$

a) 1222 b) 1833 c) 613 d) 624

29. প্ৰথম দহটা অযুগ্ম সংখ্যাৰ যোগফল হ'ব—

Sum of first ten odd numbers is–

a) 90 b) 100 c) 110 d) 120

30. 1, 0, 3, 4, 2 অংককেইটাৰ লিখিব পৰা আটাইতকৈ সৰু আৰু আটাইতকৈ ডাঙৰ সংখ্যাটোৰ যোগফল হ'ব—

The sum of smallest and greatest numbers form by the digits 1, 0, 3, 4, 2 is–

a) 44,444 b) 53,444 c) 55,550 d) 14,555

31. 6653 ছেকেণ্ড = ?

6653 seconds = ?

a) 1 ঘণ্টা 50 মিঃ 53 ছেঃ 1 h, 50 m, 53 sec.

b) 2 ঘণ্টা 50 মিঃ 53 ছেঃ 2 h, 50 m, 53 sec.

c) 3 ঘণ্টা 5 মিঃ 53 ছেঃ 1 h, 5 m, 53 sec.

d) 6 ঘণ্টা 50 মিঃ 5 ছেঃ 6 h, 50 m, 5 sec.

32. $30 - [9 - (8 - \overline{4+3} + 1)]2 = ?$

a) 12 b) 14 c) 16 d) 18

33. বীণাৰ লগত 199.64 টকা আছিল। ইয়াৰে তেওঁ 43.83 টকা মূল্যৰ দুখন কিতাপ কিনিলে। তেওঁৰ হাতত এতিয়া কিমান টকা থাকিব?

Bina has Rs. 199.64. She has bought two books of Rs. 43.83 each. How What will remaining amount with her?

a) Rs. 155.81 b) Rs. 111.98

c) Rs. 150.98 d) Rs. 243.47

34. $7\frac{1}{2}$ৰ পৰা কিমান বিয়োগ কৰিলে $6\frac{3}{7}$ হ'ব?

What must be subtracted from $7\frac{1}{2}$ to get $6\frac{3}{7}$?

a) $1\frac{1}{7}$ b) $1\frac{3}{7}$ c) $1\frac{1}{14}$ d) $\frac{4}{7}$

35. খালী ঠাই পূৰ কৰা ঃ 8 কুইণ্টল = _____ গ্ৰাম

Fill in the blank: 8 quintal = _____ gram.

a) 8000 b) 80000 c) 800000 d) 8000000

36. 2015 চনৰ আগষ্ট মাহৰ 17 তাৰিখ সোমবাৰ হ'লে তাৰ পিছৰটো সোমবাৰে কিমান তাৰিখ হ'ব?

17th August, 2015 is Monday. Then the date of next Monday will be–

a) 18-08-2015 b) 24-10-2015

c) 23-08-2015 d) 24-08-2015

37. 10 + 11 + 12 + ... + 50 = ?

a) 1275 b) 1230 c) 1250 d) 1257

38. এডাল পেঞ্চিলৰ দাম 1.20 টকা। 10.80 টকাত কেইডাল পেঞ্চিল পোৱা যাব?
Price of one pencil is Rs. 1.20. How many pencils can be bought with Rs. 10.80.

a) 12 b) 10 c) 9 d) 8

39. 12 আৰু 18ৰ আটাইতকৈ সৰু উমৈহতীয়া গুণিতক কি?
What is the lowest common multiple of 12 and 18?

a) 6 b) 12 c) 18 d) 36

40. এটা বৰ্গৰ পৰিসীমা 24 ছেঃমিঃ হ'লে বৰ্গটোৰ কালি হ'ব—
If the perimeter of a square is 24 cm then its area will be–

a) 6 cm^2 b) 12 cm^2 c) 24 cm^2 d) 36 cm^2

GROUP - B

MENTAL ABILITY TEST : মানসিক সামৰ্থ অভীক্ষা

Total Marks : 30, মুঠ নম্বৰ ঃ ৩০

Each question carries one mark : প্ৰতিটো প্ৰশ্নৰ বাবে ১ নম্বৰ

নিৰ্দেশনা ঃ তলৰ 41–45নং প্ৰশ্নত এটাকৈ শ্ৰেণী দিয়া আছে। বিকল্প উত্তৰবোৰৰ পৰা খালী ঠাইৰ বাবে এটা পদ নিৰ্ণয় কৰিব লাগে যাতে শ্ৰেণীটো সম্পূৰ্ণ হয়।

Direction : In each of the questions 41–45, a series is given with one term missing. Choose the correct alternative given below that will complete the series.

41. C, E, G, I, B, __

a) L b) J c) K d) M

42. Z, X, V, T, __

a) R b) S c) P d) Q

43. AP, BQ, CR, DS, __

a) FT b) GH c) EU d) ET

44. 3, 7, 11, 15, __

a) 18 b) 19 c) 17 d) 20

45. 50, 100, 150, 200, __

a) 250 b) 300 c) 350 d) 00

নিৰ্দেশনা ঃ 46–50নং প্ৰশ্নসমূহৰ প্ৰতিটোৰ চাৰিটাকৈ পদ আছে। ইয়াৰে প্ৰথম দুটাৰ মাজত থকা সম্পৰ্কটো শেষৰ দুটাৰ মাজতো থাকিব। কিন্তু এটা পদ লুপ্ত হৈ আছে। লুপ্ত পদটো প্ৰদত্ত চাৰিটা বিকল্পৰ পৰা নিৰ্ণয় কৰিব লাগে।

Direction : In questions 46–50, there are four terms in each question. The relationship that exists between the first two also exists between the last two. But one term is missing. The missing term is one of the four alternatives given below. Find out the correct alternative for each question.

46. C : 3 : : F : ?
    a) 4 b) 5 c) 6 d) 7
47. 3 : 18 : : 4 : ?
    a) 21 b) 22 c) 23 d) 2
48. FIVE : 4 : : SIX : ?
    a) 3 b) 4 c) 5 d) 6
49. X: 10 : : XX : ?
    a) 11 b) 1010 c) 20 d) 100
50. POT : TOP : : MAT : ?
    a) MET b) TAM c) AMT d) ATM

নিৰ্দেশনা ঃ 51–55নং প্ৰশ্নৰ প্ৰতিটোতে চাৰিটা পদ আছে। ইয়াৰে তিনিটা কিবা কাৰণত একে বা সদৃশ। মাত্ৰ এটাহে ভিন্ন বা বিসদৃশ। বিসদৃশটো বাচি উলিওৱা।

Direction: In questions 51–55, each has four terms. Three terms are alike in some way while one term is different from others. Find the odd one out.

51. a) 5 b) 7 c) 9 d) 10
52. a) 22 b) 33 c) 44 d) 50
53. a) আকাশ sky b) মেঘ cloud c) পানী water d) জোন moon
54. a) চকু eye b) মুখ mouth c) কাণ ear d) নাক nose
55. a) বৰপেটা Barpeta b) ব্ৰহ্মপুত্ৰ Brahmaputra
    c) যোৰহাট Jorhat d) নগাঁও Nagaon

56. 7 সংখ্যাটো আয়নাত চালে কেনেকুৱা দেখিব ?

What is the mirror image of 7.

a) 7 b) ৭ c) ৯ d) ৮

57. R আখৰটো আয়নাত চালে কেনেকুৱা দেখিব ?

What is the mirror image of L ?

a) Я b) R c) Ꙗ d) Ꙗ

নিৰ্দেশনা ঃ 58-60নং প্ৰশ্নৰ প্ৰতিটোতে কিছুমান নিয়মৰ ওপৰত ভিত্তি কৰি কিছুমান সংখ্যা চিত্ৰৰ সৈতে দিয়া হৈছে। তাৰে এটা স্থান খালী আছে আৰু তাত এটা প্ৰশ্নবোধক চিহ্ন (?) আছে। প্ৰশ্নবোধক চিহ্নত কি বহিব বিকল্প উত্তৰবোৰৰ পৰা স্থিৰ কৰা।

Direction : In questions 58–60, numbers are placed in the figure on the basis of some rules. One place is vacant and indicated as a question (?) mark. Find out the correct alternative to replace the question mark.

58. 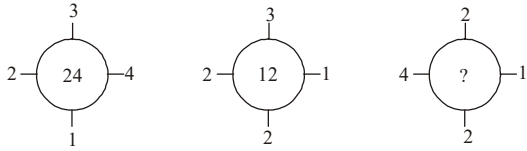

a) 16 b) 18 c) 20 d) 32

59. 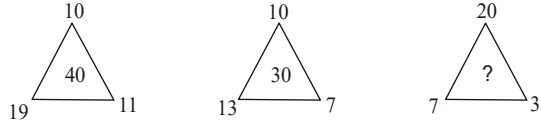

a) 30 b) 40 c) 50 d) 60

60. 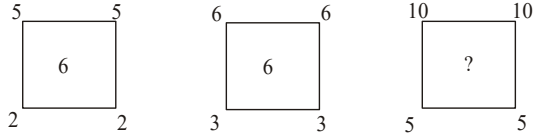

a) 4 b) 10 c) 48 d) 72

নিৰ্দেশনা ঃ 61ৰ পৰা 63নং প্ৰশ্নসমূহত তিনিটাকৈ সমস্যা চিত্ৰ আৰু চতুৰ্থটোত এটা প্ৰশ্নবোধক চিহ্ন (?) আছে। প্ৰথম দুটা চিত্ৰত যিধৰণৰ সম্পৰ্ক আছে তৃতীয় আৰু চতুৰ্থটোত সেই একেধৰণৰ সম্পৰ্ক থাকিব। উত্তৰ চিত্ৰসমূহৰ পৰা চতুৰ্থ চিত্ৰটো নিৰ্ণয় কৰিব লাগে যাতে প্ৰশ্নবোধক চিহ্নৰ সলনি বহুৱাব পৰা যায়।

Direction: In questions 61–63, there are three problem figures followed by a question mark (?) for the fourth one. There exists some relationship between the first two problem figures. A similar relationship should exist between the third and the fourth problem figures. Find the one from the answer figures that correctly replaces the question mark.

61. সমস্যা চিত্ৰ Problem figures

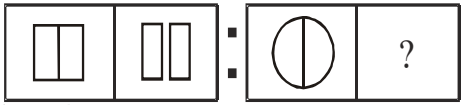

উত্তৰ চিত্ৰ Answer figures

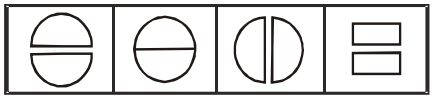

a) b) c) d)

62. সমস্যা চিত্ৰ Problem figures

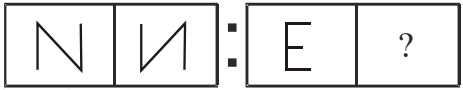

উত্তৰ চিত্ৰ Answer figures

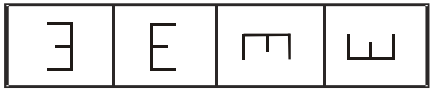

a) b) c) d)

63. সমস্যা চিত্ৰ Problem figures

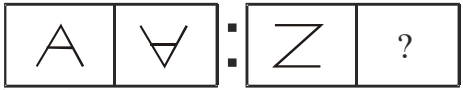

উত্তৰ চিত্ৰ Answer figures

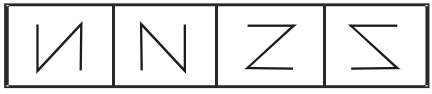

a) b) c) d)

নিৰ্দেশনা ঃ 64ৰ পৰা 66নং প্ৰশ্নসমূহত তিনিটাকৈ সমস্যা চিত্ৰ দিয়া আছে আৰু চতুৰ্থটোত এটা প্ৰশ্নবোধক চিহ্ন (?) আছে। সমস্যা চিত্ৰসমূহৰ অনুক্ৰমত কিবা এটা সম্বন্ধ আছে।

উত্তৰ চিত্ৰসমূহৰ পৰা এটা চিত্ৰ নিৰ্বাচন কৰা যাতে প্ৰশ্নবোধক চিহ্নৰ সলনি বহুৱাব পৰা যায়।

Direction: In questions 64–66, on the left side three problem figures are given and a question mark (?) is put for the fourth. The problem figures have some relations in their sequences. Pick the correct answer figure which can replace the question mark.

64. সমস্যা চিত্ৰ Problem figures

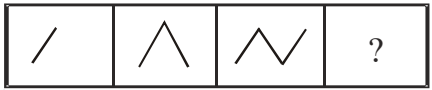

উত্তৰ চিত্ৰ Answer figures

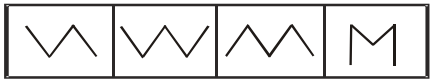

a) b) c) d)

65. সমস্যা চিত্ৰ Problem figures

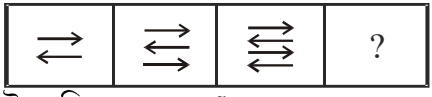

উত্তৰ চিত্ৰ Answer figures

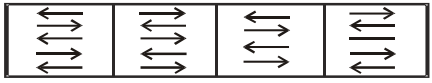

a) b) c) d)

66. সমস্যা চিত্ৰ Problem figures

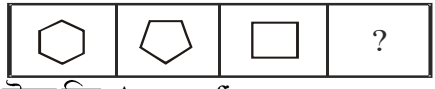

উত্তৰ চিত্ৰ Answer figures

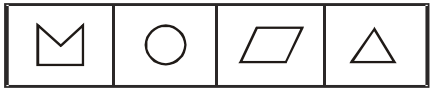

a) b) c) d)

নিৰ্দেশনা ঃ 67ৰ পৰা 70নং প্ৰশ্নসমূহত প্ৰতিটোত চাৰিটাকৈ চিত্ৰ দিয়া আছে। তাৰে তিনিটা কিবা কাৰণত সদৃশ বা মিল থকা, কিন্তু এটা বিসদৃশ বা অমিল। এই অমিল চিত্ৰটো বাছি উলিয়াব লাগে।

Direction: In questions from 67–70 given below, there are four figures in each question. Three figures are alike in some way while one figure is different from others. Find the odd figure out.

67.

a) b) c) d)

68.

a) b) c) d)

69.

a) b) c) d)

70. | 5+5 | 7+3 | 4+6 | 2+9 |
|---|---|---|---|

a) b) c) d)

GROUP - C
GENERAL KNOWLEDGE & CURRENT AFFAIRS :
সাধাৰণ জ্ঞান আৰু সাময়িক ঘটনা প্ৰবাহ

Total Marks : 20 মুঠ নম্বৰ ঃ ২০

Each question carries one mark : প্ৰতিটো প্ৰশ্নৰ বাবে ১ নম্বৰ

71. ভাস্ক’ডা গামা কিমান চনত ভাৰতলৈ আহিছিল ?
In which year Vasco-da-Gama did come to India?
a) ১৩৪৯ চন 1349 AD b) ১৪৯৮ চন 1498 AD
c) ১৫২৬ চন 1526 AD d) ১৬৭১ চন 1671 AD

72. কাক অৰ্থবিজ্ঞানৰ পিতৃ বুলি কোৱা হয় ?
Who is known as the Father of Economics?

a) প্লেট' Plato b) মাৰ্কনি Marconi

c) এডাম স্মিথ Adam Smith d) অমৰ্ত্য সেন Amartya Sen

73. 'কোভিড-১৯' মহামাৰী তলৰ কোনটো বীজাণুৰ (অণুজীৱ) লগত জড়িত ?

'COVID-19' Pandemic is related which of the following–

a) বেক্টেৰিয়া Bacteria b) ভাইৰাছ Virus

c) ভেঁকুৰ Fungi d) ওপৰৰ এটাও নহয় None of the above

74. ভাৰতৰ প্ৰথম মহিলা ৰাষ্ট্ৰপতি হ'ল—

The first lady President of India is–

a) ইন্দিৰা গান্ধী Indira Gandhi b) প্ৰতিভা পাটিল Pratibha Patil

c) মীৰা কুমাৰী Meera Kumari d) ছোনিয়া গান্ধী Sonia Gandhi

75. ভাৰতত 'ৰাষ্ট্ৰীয় বিজ্ঞান দিৱস' পালন কৰা হয় .....।

'National Science Day' is celebrated in India on _____.

a) ২৩ মাৰ্চ 23 March b) ২৮ ফেব্ৰুৱাৰী 28 February

c) ২ অক্টোবৰ 2nd October d) ২৩ জানুৱাৰী 23 January

76. মাউণ্ট এভাৰেষ্ট আৰোহণ কৰা প্ৰথমগৰাকী ভাৰতীয় মহিলা কোন ?

Who is the Indian women who first scaled the Mt. Everest?

a) আৰতি সাহা Aarati Saha b) বাছেন্দ্ৰী পাল Bachendri Pal

c) ৰমা দেৱী Rama Devi d) কিৰণ বেদী Kiran Bedi

77. উদ্ভিদৰ প্ৰাণ আছে বুলি কোনে প্ৰথম প্ৰমাণ কৰিছিল ?

Who did first prove that plants have life?

a) চি ভি ৰমন C V Raman b) আব্দুল কালাম Abdul Kalam

c) জগদীশ চন্দ্ৰ বসু Jagadish Chandra Bose d) এডৱাৰ্ড জেনাৰ Edward Jenner

78. 'বাইবেল' প্ৰথমতে কি ভাষাত ৰচনা কৰা হৈছিল ?

'Bible' was written initially in which language?

a) ইংৰাজী English b)সংস্কৃত Sanskrit

c) হিব্ৰু Hebrew d)আৰবি Arabic

79. ভাৰতীয় জাতীয় কংগ্ৰেছৰ প্ৰথম সভাপতি আছিল—

The first President of Indian National Congress was–

a) মহাত্মা গান্ধী Mahatma Gandhi

b) উমেশ চন্দ্ৰ বেনাৰ্জী Umesh Chandra Banerjee

c) সুভাষ চন্দ্ৰ বসু Subhash Chandra Bose

d) ৰাজা ৰামমোহন ৰায় Raja Rammohan Roy

80. আৰব মৰুভূমিৰ মানুহক কি বুলি কোৱা হয় ?

How the people of Arabin desert are called?

a) বেদুইন Beduin b)ছুমো Sumo

c) পিগমি Pigmi d)বুছমেন Bushman

81. অসম সাহিত্য সভাৰ প্ৰথমখন অধিৱেশন অনুষ্ঠিত হৈছিল—

The first session of Assam Sahitya Sabha was held in–

a) শিৱসাগৰ Sivasagar b)গুৱাহাটী Guwahati

c) তেজপুৰ Tezpur d)ডিব্ৰুগড় Dibrugarh

82. বায়ুমণ্ডলত অক্সিজেন গেছৰ পৰিমাণ—

The percentage of Oxygen gas in the air is–

a) ২১ শতাংশ 21 per cent b)১১ শতাংশ 11 per cent

c) ৩০ শতাংশ 30 per cent d)৭৮ শতাংশ 78 per cent

83. শৰাইঘাটৰ যুদ্ধত মোগলৰ সেনাপতি কোন আছিল ?

Who was the Commandar-in-Chief of Mugal in the battle of Saraighat?

a) লাচিত বৰফুকন Lachit Borphukan b) ৰাম সিংহ Ram Singha

c) গদাধৰ সিংহ Gadadhar Singha d) মিৰজুমলা Mirjumala

84. আহোমৰ কোনজন ৰজাক 'বুঢ়াৰজা' বুলি কোৱা হয়?

Which king of the Ahoms is called 'Burahraja'?

a) প্ৰমত্ত সিংহ Pramatta Singha

b) প্ৰতাপ সিংহ Pratap Singha

c) ৰুদ্ৰ সিংহ Rudra Singha

d) চুডাংফা Sudangfa

85. ইয়াণ্ডাবু সন্ধি কোন চনত স্বাক্ষৰিত হৈছিল?

In which year Yandaboo Treaty was signed?

a) ১৮৫৯ চনত 1857 AD

b) ১৮২৬ চনত 1826 AD

c) ১৮৮৫ চনত 1885 AD

d) ১৮৯৪ চনত 1894 AD

86. 'কৰিম নহ'লে মৰিম' শ্লগানটো তলৰ কোনটো আন্দোলনৰ লগত জড়িত?

'Do or die' slogan is associated which of the following movement?

a) স্বদেশী আন্দোলন Swadeshi movement

b) অসহযোগ আন্দোলন Non-cooperation movement

c) আইন অমান্য আন্দোলন Civil disobedience movement

d) ভাৰত ত্যাগ আন্দোলন Quit India movement

87. তলৰ কোনজন অসমীয়াক 'ভাৰত ৰত্ন বঁটা' প্ৰদান কৰা হৈছে?

Which of following Assamese is conferred by 'Bharat Ratna Award'?

a) জুবিন গাৰ্গ Jubin Garg

b) ড° ভূপেন হাজৰিকা Dr. Bhupen Hazarika

c) বিষ্ণুপ্ৰসাদ ৰাভা Bishnu Prasad Rabha

d) খগেন মহন্ত Khagen Mahanta

88. মেৰিয়ানা খাদ তলৰ কোনখন মহাসাগৰত আছে?

Mariyana Trench is situated in which of the following ocean?

a) ভাৰত মহাসাগৰ

b) আটলাণ্টিক মহাসাগৰ

Indian Ocean Atlantic Ocean

c) প্ৰশান্ত মহাসাগৰ d) আৰব সাগৰ

Pacific Ocean Arabin Sea

89. বৰ্তমান ভাৰতৰ উচ্চতম ন্যায়ালয়ৰ মুখ্য ন্যায়াধীশ হ'ল—

The present Chief Justice of Supreme Court of India is–

a) ৰঞ্জন গগৈ b) উদয় উমেশ ললিত

Ranjan Gogoi Uday Umesh Lalit

c) প্ৰভাকৰ নায়ক d) ডি ৱাই চন্দ্ৰচূড়

Prabhakar Nayak D. Y. Chandrachud

90. 'ভিলেজ ৰক্‌ষ্টাৰ' চিনেমাখন কোনে নিৰ্দেশনা কৰিছিল ?

The film 'Village Rockstar' is directed by–

a) অংগৰাগ মহন্ত Angarag Mahanta

b) ৰীমা দাস Rima Das

c) বাণী দাস Bani Das

d) মৃদুল গুপ্তা Mridul Gupta

91. বৰ্তমান অসম সাহিত্য সভাৰ সভাপতিগৰাকী হ'ল—

The present President of Assam Sahitya Sabha is–

a) কুলধৰ শইকীয়া Kuladhar Saikia

b) সূৰ্য্যকান্ত হাজৰিকা Suryakanta Hazarika

c) ধ্ৰুৱজ্যোতি বৰা Dhrubajyoti Bora

d) পৰমানন্দ ৰাজবংশী Paramananda Rajbongshi

92. তলৰ কোনখন দেশত একদলীয় শাসন ব্যৱস্থা আছে ?

Which of the following country has Single Party System?

a) ভাৰতবৰ্ষ India b) বাংলাদেশ Bangladesh

c) ইংলেণ্ড England d) চীন China

93. অসমৰ প্ৰথম কলেজখন হৈছে—

The first College of Assam is–

a) দৰং কলেজ Darrang College
b) কটন কলেজ Cotton College
c) বি বৰুৱা কলেজ B. Barooah College
d) কামৰূপ কলেজ Kamrup College

94. অসমৰ নৱনিযুক্ত ৰাজ্যপালগৰাকী হৈছে—

The newly appointed Governor of Assam is–

a) গুলাব চান্দ কাটাৰিয়া Gulab Chand Kataria
b) অধ্যাপক জগদীশ মুখী Prof. Jagadish Mukhi
c) ৰাধাকৃষ্ণন মাথুৰ Radhakrishnan Mathur
d) জে. পি. নাড্ডা J. P. Nadda

95. ভাৰতৰ একমাত্ৰ মৰুভূমিখন হৈছে—

The lone desert of India is–

a) গোবি Gobi
b) ছাহাৰা Sahara
c) থৰ Thar
d) নাগপুৰ Nagpur

96. ভাৰতৰ আটাইতকৈ অধিক ধান উৎপাদনকাৰী ৰাজ্যখন হৈছে—

The largest rice producing state of India is–

a) বিহাৰ Bihar
b) মধ্যপ্ৰদেশ Madhya Pradesh
c) কৰ্ণাটক Karnatak
d) পশ্চিমবংগ West Bengal

97. কুটুব মিনাৰ কোনে নিৰ্মাণ কৰোৱাইছিল ?

Who did build the Qutab Minar?

a) বাবৰ Babar
b) হৰ্ষবৰ্দ্ধন Harshabardhan
c) কুটুবুদ্দিন আইবাক Qutubuddin Aibak
d) ভীম সিং Bhim Singh

98. মহাভাৰতৰ তৃতীয় পাণ্ডৱ অৰ্জুনৰ আন এটা নাম হৈছে—

Another name of third Pandav Arjun of epic Mahabharata is–

a) বৃকোদৰ Brikodar
b) ধৰ্মৰাজ Dharmaraj

c) পাৰ্থ Partha d) অংগৰাজ Angaraj

99. বিখ্যাত বিজ্ঞানী চাৰ্লছ ডাৰউইন তলৰ কোনখন দেশৰ নাগৰিক আছিল ?

The famous scientist Charles Darwin was a citizen of which of the following country?

a) আমেৰিকা যুক্তৰাষ্ট্ৰ United States of America

b) ফ্ৰান্স Franch c) ইংলেণ্ড England d) পোলেণ্ড Poland

100. গুজৰাটত 'ষ্টেচু অব্ ইউনিটি' তলৰ কোনজন স্বাধীনতা সংগ্ৰামীক লৈ নিৰ্মাণ কৰা হৈছে?

The 'Statue of Unity' is constructed in Gujarat about which of the following freedom fighter?

a) মহাত্মা গান্ধী Mahatma Gandhi b) জৱাহৰলাল নেহৰু Jawaharlal Nehru

c) সুভাষ চন্দ্ৰ বসু Subhas Chandra Bose

d) বল্লৰভাই পেটেল Vallabhbhai Patel

GROUP D

ENGLISH GRAMMAR : ইংৰাজী ব্যাকৰণ

Total Marks : 10 মুঠ নম্বৰ ঃ ১০

Each question carries One Mark : প্ৰতিটো প্ৰশ্নৰ বাবে ১ নম্বৰ

---

91. The singular form of mice is –

A. Mices B. Mise

C. Mouses D. Mouse

92. The plural form of ' Ox' is-

A. Oxes B. Oxen

C. Oxess D. Oxan

93. Rajesh is senior -----me.

A. than B. to

C. of D. from

94. His wife died ----- cancer

A. in B. from

C. of D. with

95. Shakespeare is ————than any other dramatist

A. great B. greatest

C. greater D. None

96. Nikita is ———— than Babita

A. Tall B. Tallest

C. Taller D. more tall

97. Choose the correct form of CNLEA

A. NLEAC B. CLEAN

C. LEACN D. None

98. Chose the correct form of OLGD

A. GOLD B. OLDG

C. DOLG D. None

99. The opposite of `fast` is ————

A. slow B. hard

C. easy D. None

100. The opposite of `long` is ———

A. hard B. short

C. soft D. difficult

ANSWER SHEET OF JTSSE-2024, For Class : IV

Name of Candidate | **Name of School studying at present**

Class | **Roll No.** | **Invigilator's Sign.** | **Date**

GROUP-A, SCHOLASTIC APTITUDE TEST

1.	ⓐ	ⓑ	●	ⓓ	ⓔ	15.	ⓐ	ⓑ	ⓒ	●	ⓔ	29.	ⓐ	●	ⓒ	ⓓ	ⓔ
2.	ⓐ	●	ⓒ	ⓓ	ⓔ	16.	●	ⓑ	ⓒ	ⓓ	ⓔ	30.	ⓐ	●	ⓒ	ⓓ	ⓔ
3.	ⓐ	ⓑ	ⓒ	●	ⓔ	17.	ⓐ	ⓑ	●	ⓓ	ⓔ	31.	●	ⓑ	ⓒ	ⓓ	ⓔ
4.	ⓐ	ⓑ	ⓒ	●	ⓔ	18.	●	ⓑ	ⓒ	ⓓ	ⓔ	32.	ⓐ	ⓑ	●	ⓓ	ⓔ
5.	ⓐ	●	ⓒ	ⓓ	ⓔ	19.	ⓐ	●	ⓒ	ⓓ	ⓔ	33.	ⓐ	●	ⓒ	ⓓ	ⓔ
6.	ⓐ	ⓑ	ⓒ	●	ⓔ	20.	ⓐ	ⓑ	ⓒ	●	ⓔ	34.	ⓐ	ⓑ	●	ⓓ	ⓔ
7.	ⓐ	●	ⓒ	ⓓ	ⓔ	21.	ⓐ	ⓑ	●	ⓓ	ⓔ	35.	ⓐ	ⓑ	●	ⓓ	ⓔ
8.	●	ⓑ	ⓒ	ⓓ	ⓔ	22.	ⓐ	ⓑ	●	ⓓ	ⓔ	36.	ⓐ	ⓑ	ⓒ	●	ⓔ
9.	ⓐ	ⓑ	●	ⓓ	ⓔ	23.	ⓐ	ⓑ	ⓒ	●	ⓔ	37.	ⓐ	●	ⓒ	ⓓ	ⓔ
10.	ⓐ	●	ⓒ	ⓓ	ⓔ	24.	ⓐ	ⓑ	●	ⓓ	ⓔ	38.	ⓐ	ⓑ	●	ⓓ	ⓔ
11.	ⓐ	ⓑ	●	ⓓ	ⓔ	25.	ⓐ	●	ⓒ	ⓓ	ⓔ	39.	ⓐ	ⓑ	ⓒ	●	ⓔ
12.	ⓐ	●	ⓒ	ⓓ	ⓔ	26.	ⓐ	ⓑ	ⓒ	●	ⓔ	40.	ⓐ	ⓑ	ⓒ	●	ⓔ
13.	●	ⓑ	ⓒ	ⓓ	ⓔ	27.	ⓐ	ⓑ	●	ⓓ	ⓔ						
14.	ⓐ	ⓑ	●	ⓓ	ⓔ	28.	ⓐ	●	ⓒ	ⓓ	ⓔ						

MARKS IN SAT

GROUP-B, MENTAL ABILITY TEST

41.	ⓐ	ⓑ	●	ⓓ	ⓔ	51.	ⓐ	ⓑ	ⓒ	●	ⓔ	61.	ⓐ	ⓑ	●	ⓓ	ⓔ
42.	●	ⓑ	ⓒ	ⓓ	ⓔ	52.	ⓐ	ⓑ	ⓒ	●	ⓔ	62.	●	ⓑ	ⓒ	ⓓ	ⓔ
43.	ⓐ	ⓑ	ⓒ	●	ⓔ	53.	ⓐ	ⓑ	●	ⓓ	ⓔ	63.	ⓐ	ⓑ	ⓒ	●	ⓔ
44.	ⓐ	●	ⓒ	ⓓ	ⓔ	54.	ⓐ	●	ⓒ	ⓓ	ⓔ	64.	ⓐ	ⓑ	●	ⓓ	ⓔ
45.	●	ⓑ	ⓒ	ⓓ	ⓔ	55.	ⓐ	●	ⓒ	ⓓ	ⓔ	65.	ⓐ	●	ⓒ	ⓓ	ⓔ
46.	ⓐ	ⓑ	●	ⓓ	ⓔ	56.	ⓐ	●	ⓒ	ⓓ	ⓔ	66.	ⓐ	ⓑ	ⓒ	●	ⓔ
47.	ⓐ	ⓑ	ⓒ	●	ⓔ	57.	●	ⓑ	ⓒ	ⓓ	ⓔ	67.	●	ⓑ	ⓒ	ⓓ	ⓔ
48.	●	ⓑ	ⓒ	ⓓ	ⓔ	58.	●	ⓑ	ⓒ	ⓓ	ⓔ	68.	ⓐ	ⓑ	●	ⓓ	ⓔ
49.	ⓐ	ⓑ	●	ⓓ	ⓔ	59.	●	ⓑ	ⓒ	ⓓ	ⓔ	69.	ⓐ	ⓑ	●	ⓓ	ⓔ
50.	ⓐ	●	ⓒ	ⓓ	ⓔ	60.	ⓐ	●	ⓒ	ⓓ	ⓔ	70.	ⓐ	ⓑ	ⓒ	●	ⓔ

MARKS IN MAT

GROUP-C, GENERAL KNOWLEDGE & CURRENT AFFAIRS

71.	ⓐ	●	ⓒ	ⓓ	ⓔ	78.	ⓐ	ⓑ	●	ⓓ	ⓔ	85.	ⓐ	●	ⓒ	ⓓ	ⓔ
72.	ⓐ	ⓑ	●	ⓓ	ⓔ	79.	ⓐ	●	ⓒ	ⓓ	ⓔ	86.	ⓐ	ⓑ	ⓒ	●	ⓔ
73.	ⓐ	●	ⓒ	ⓓ	ⓔ	80.	●	ⓑ	ⓒ	ⓓ	ⓔ	87.	ⓐ	●	ⓒ	ⓓ	ⓔ
74.	ⓐ	●	ⓒ	ⓓ	ⓔ	81.	●	ⓑ	ⓒ	ⓓ	ⓔ	88.	ⓐ	ⓑ	●	ⓓ	ⓔ
75.	ⓐ	●	ⓒ	ⓓ	ⓔ	82.	●	ⓑ	ⓒ	ⓓ	ⓔ	89.	ⓐ	ⓑ	ⓒ	●	ⓔ
76.	ⓐ	●	ⓒ	ⓓ	ⓔ	83.	ⓐ	●	ⓒ	ⓓ	ⓔ	90.	ⓐ	●	ⓒ	ⓓ	ⓔ
77.	ⓐ	ⓑ	●	ⓓ	ⓔ	84.	ⓐ	●	ⓒ	ⓓ	ⓔ						

MARKS IN GKCA [ ]

GROUP-D, ENGLISH

91.	ⓐ	ⓑ	ⓒ	●	ⓔ	96.	ⓐ	ⓑ	●	ⓓ	ⓔ						
92.	ⓐ	●	ⓒ	ⓓ	ⓔ	97.	ⓐ	●	ⓒ	ⓓ	ⓔ						
93.	ⓐ	●	ⓒ	ⓓ	ⓔ	98.	●	ⓑ	ⓒ	ⓓ	ⓔ						
94.	ⓐ	ⓑ	●	ⓓ	ⓔ	99.	●	ⓑ	ⓒ	ⓓ	ⓔ						
95.	ⓐ	●	ⓒ	ⓓ	ⓔ	100.	ⓐ	●	ⓒ	ⓓ	ⓔ						

MARKS IN ENGLISH [ ]

SAT [ ] **+ MAT** [ ] **+ GKCA** [ ] **+ ENGLISH** [ ] **= TOTAL MARKS** [ ]

FULL SIGNATURE OF EXAMINER [ ] DATE : [ ]

OFFICE USE ONLY

Scrutinized by

[ ]

DATE : [ ]

Counter signed by Controller

[ ]

DATE : [ ]